Prénom : _____ Date : _____

3..2...1...0	LES NOMBRES	Les dizaines	

Echange, chaque fois que cela est possible,
10 bonbons contre une sucette .
Ecris le nombre de sucettes obtenues et de bonbons restants.

dizaines	unités

dizaines	unités

dizaines	unités

dizaines	unités

dizaines	unités

dizaines	unités

Reproduction interdite hors du cadre de la classe

© Les coccinelles

Echange, chaque fois que cela est possible,
10 bonbons contre une sucette .
Ecris le nombre de sucettes obtenues et de bonbons restants.

dizaines	unités

dizaines	unités

dizaines	unités

dizaines	unités

dizaines	unités

dizaines	unités

Reproduction interdite hors du cadre de la classe

© Les coccinelles